Name:_____

Telling Time Practice

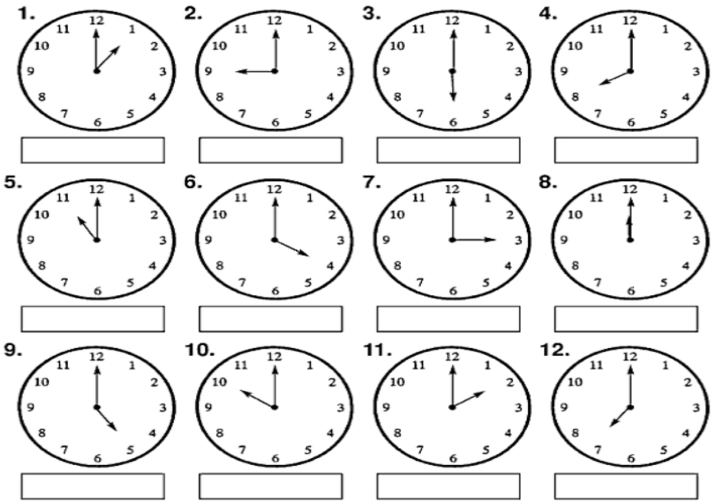

Directions: Write the time on each clock in the box below.